1 Etkinlik

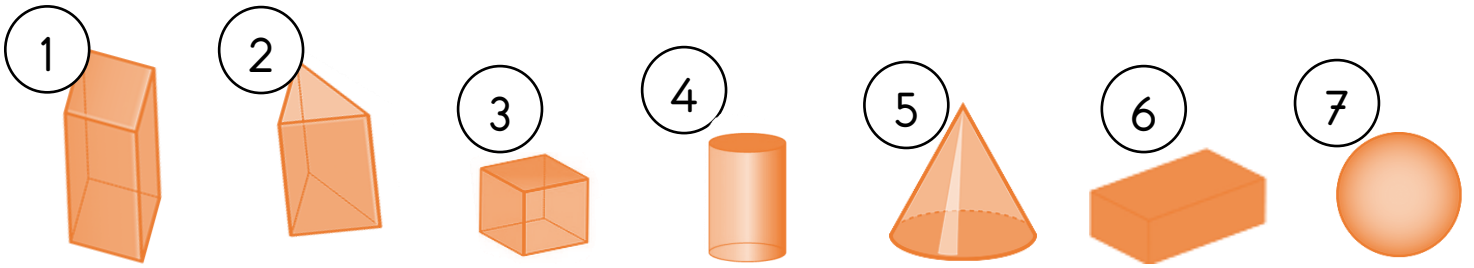

Geometrik cisimleri kenarı ve köşesi olan ve olmayan olarak olarak gruplandıralım. Noktalı yerlere de isimlerini yazalım.

....

Kenarı ve köşesi olanlar	Kenarı ve köşesi olmayanlar

2 Etkinlik

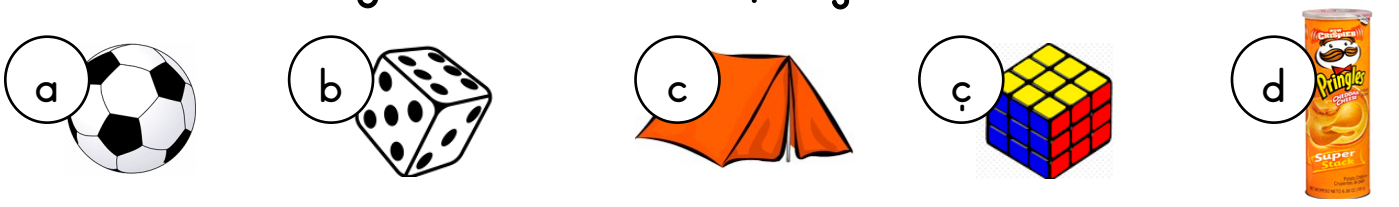

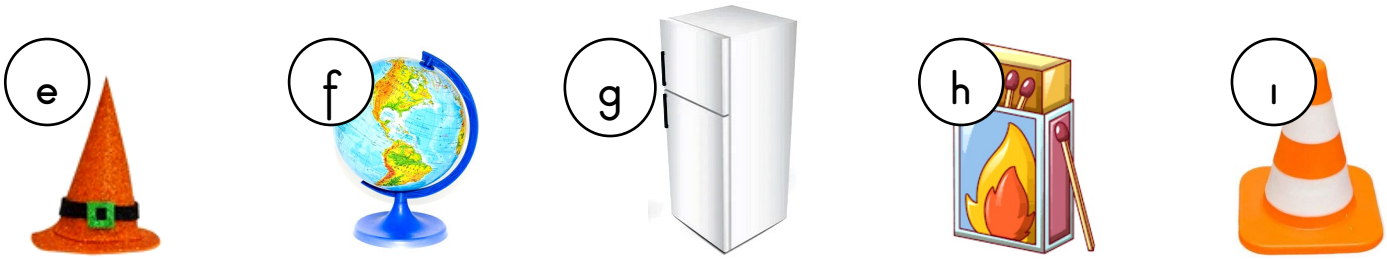

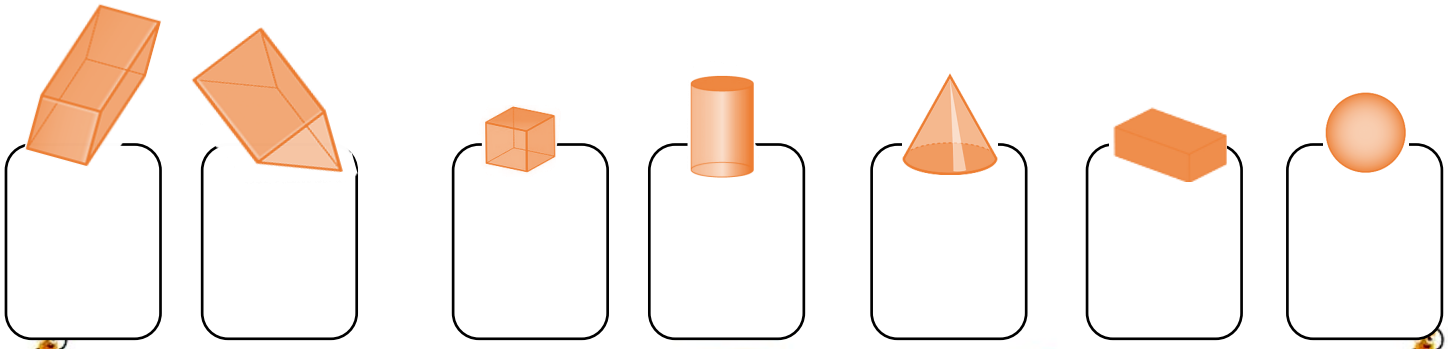

Görselleri verilen nesnelerin hangi geometrik cisme benzediğini verilen kutuların içine yazalım.

3 Etkinlik Aşağıda verilen geometrik cisimlerin yüzeyleri ile hangi geometrik şekilleri çizeriz. Tabloyu dolduralım.

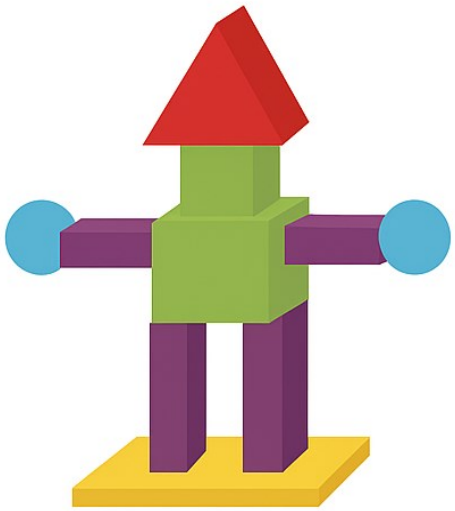

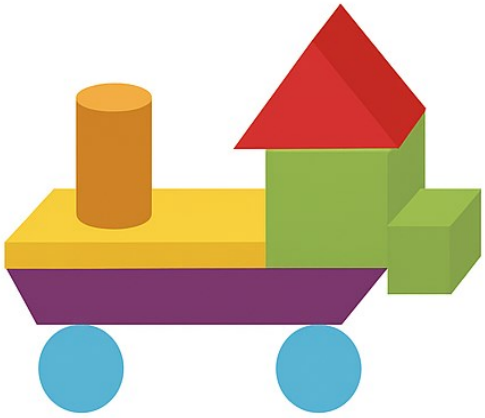

4 Etkinlik Aşağıda verilen görsellerde hangi geometrik cisimler kullanılmıştır? Noktalı yerlere yazalım.

.....
.....
.....
.....

.....
.....
.....
.....